Capítulo

15 Creando figuras

1

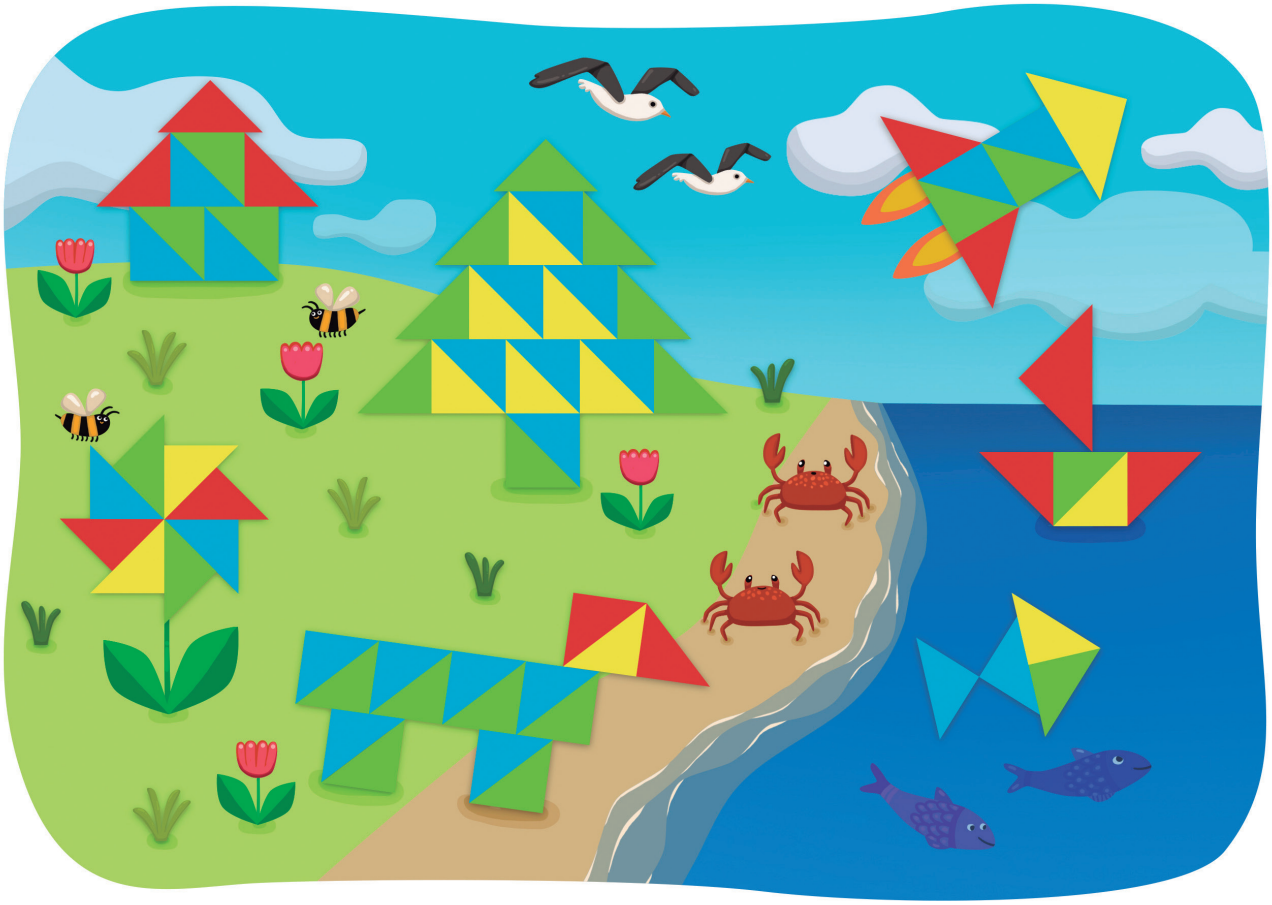

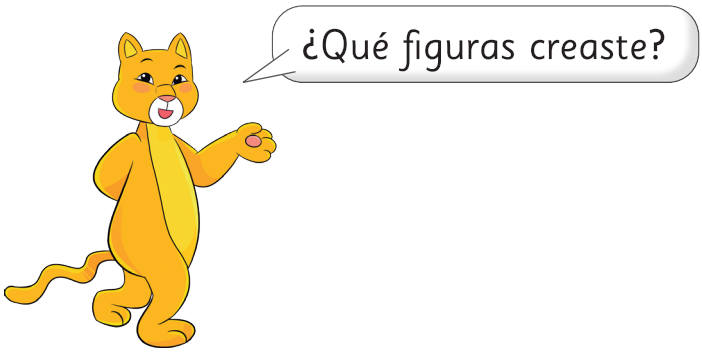

Usa el **Recortable 3** para crear diferentes figuras con los triángulos.

Páginas 107 - 113

2 Utiliza 4 de los 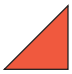 del **Recortable 3** y arma la figura A.

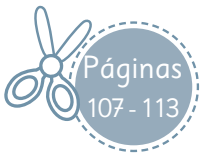

A

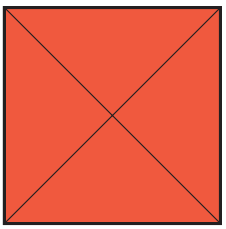

A partir de la figura A arma las figuras B, C, D y E.

B

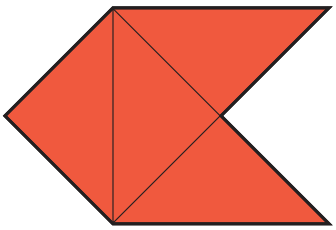

D

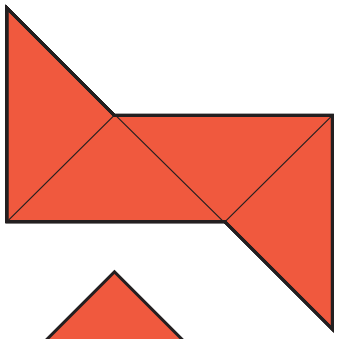

C

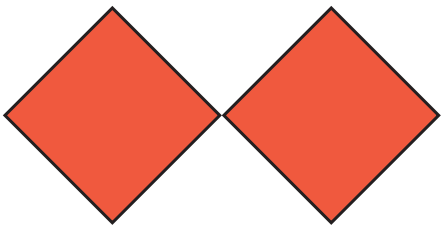

E

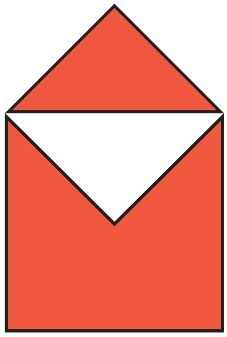

3 Utiliza los 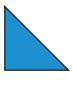 del **Recortable 3** para armar las siguientes figuras.

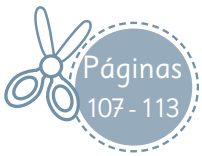

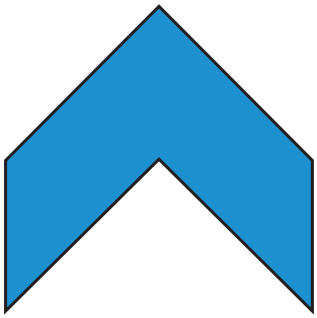

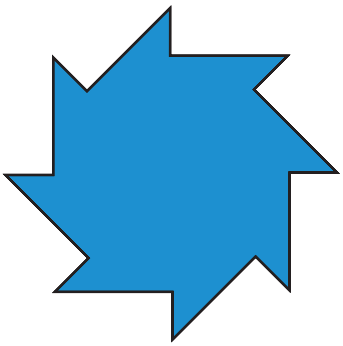

Practica

1 ¿Cuántos triángulos se necesitan para hacer cada figura?

A.

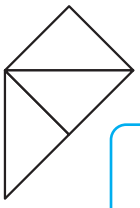

triángulos.

B.

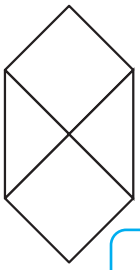

triángulos.

C.

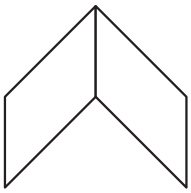

triángulos.

D.

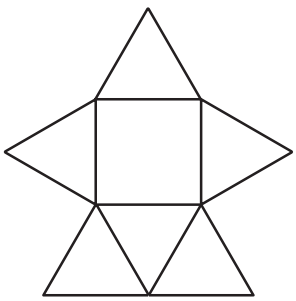

triángulos.

2 ¿Cuántos triángulos se necesitan para hacer cada figura?

A.

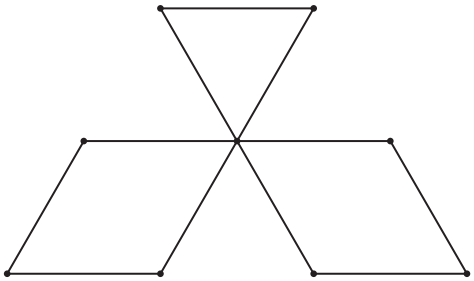

triángulos.

B.

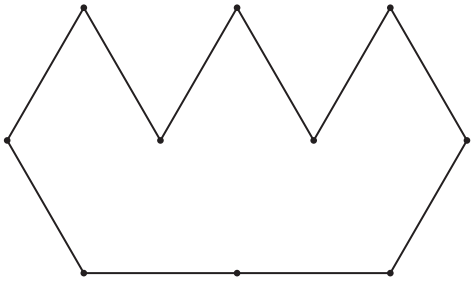

triángulos.

3 Usa el **Recortable 4** para crear figuras con 9 triángulos. ¿Qué figuras creaste? Pega la que más te guste.

Página 115

1

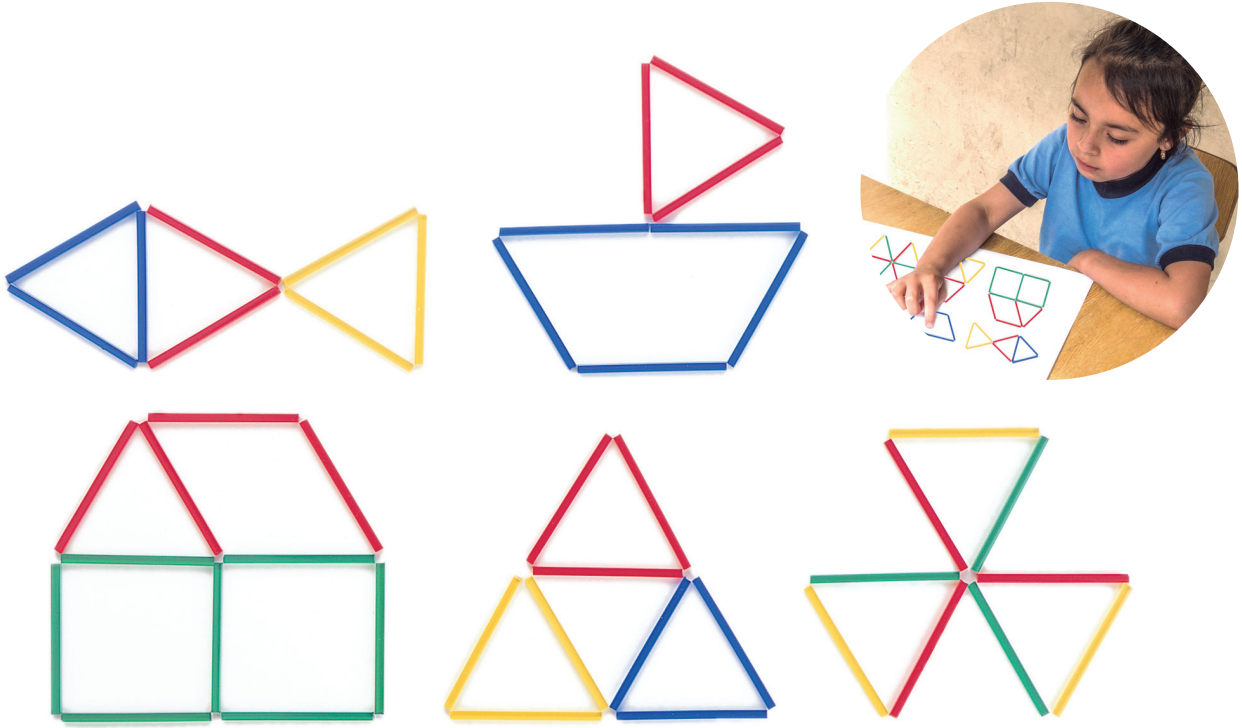

Usa palos de colores para crear diferentes figuras.

2

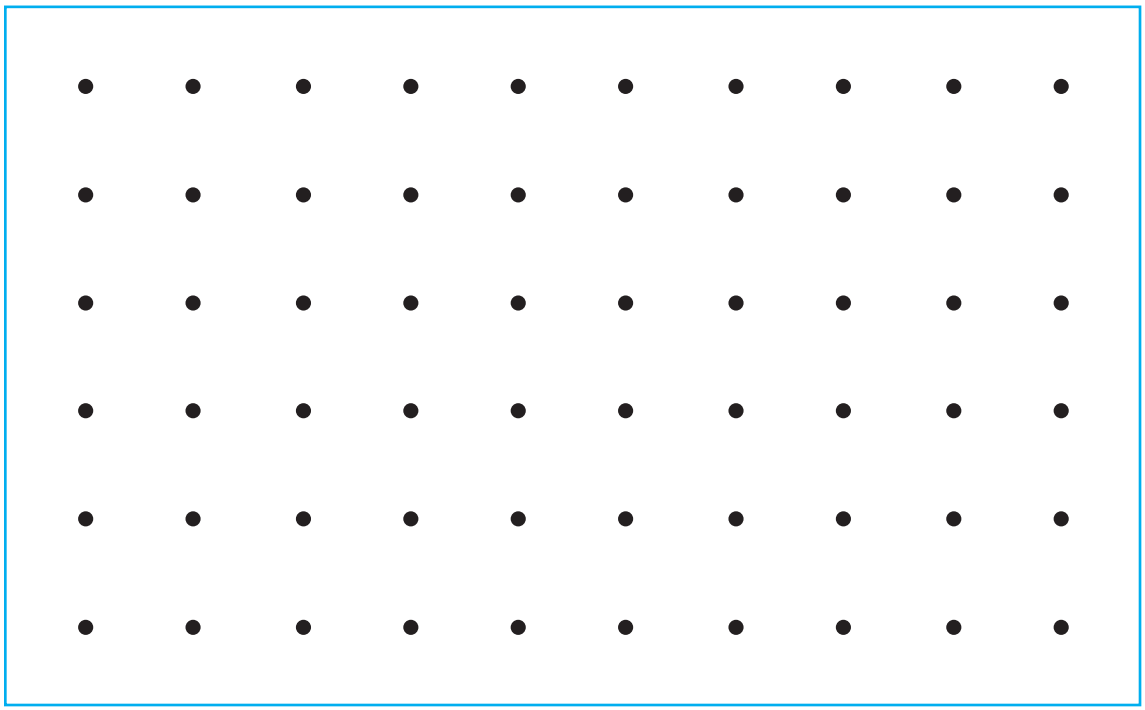

Une puntos para crear diferentes figuras.
Puedes usar el **Recortable 5.**

Página 117

Practica

1 ¿Cuántos palos se utilizaron en cada figura?

A.

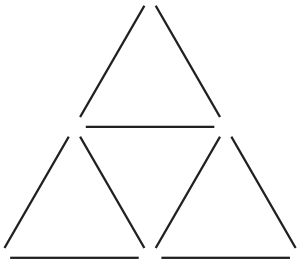

palos.

B.

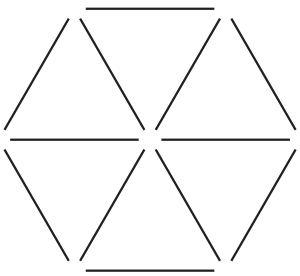

palos.

C.

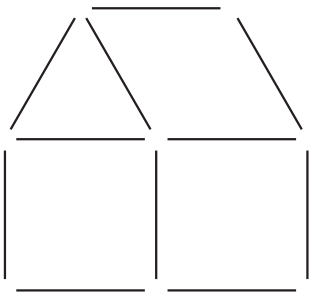

palos.

2 Une puntos para dibujar la misma figura. Puedes usar el **Recortable 6**.

Página 119

A.

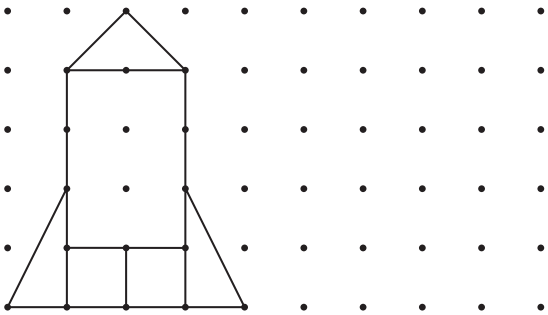

B.

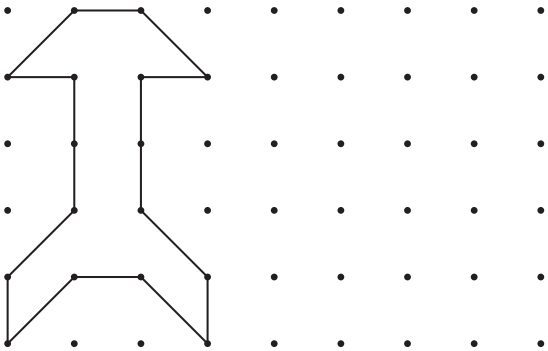

C.

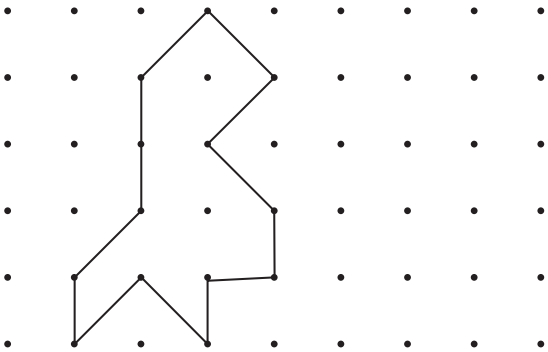

3 ¿Con cuántos palos de helado se forma un cuadrado? Encierra.

A 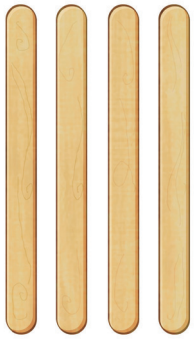

B 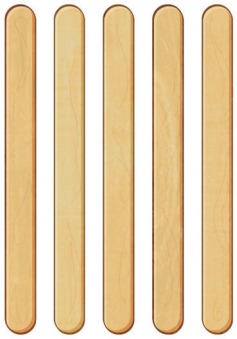

C 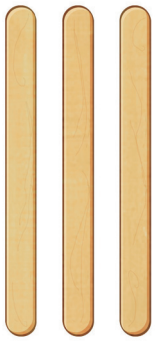

4 ¿Qué figura puedes hacer con C ? Dibuja.

5 ¿Qué figura puedes hacer con 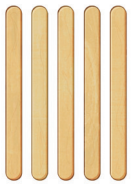 ? Dibuja.